المرحلة الأولى

ك1

جامعة البصرة
كلية الادارة والاقتصاد
قسم العلوم المالية والمصرفية
الدراسات الصباحية والمسائية

المرحلة : الاولى
المادة : ادارة الاعمال
الزمن : ساعتين
التاريخ 16/7/ 2024

الامتحان النهائي الكورس الاول / الدور (الاول)

.....

ملاحظة : الاجابة عن خمسة اسئلة فقط (توزع الدرجات بالتساوي)

س1: تكلم بالتفصيل عن مستويات الثقافة التنظيمية معززاً أجابتك بالرسم ؟

.....

س2: اجب عما يأتي

1. عدد فقط خصائص المجتمعات المتطورة ادارياً ؟

.....

س3 : تعد الادارة العلمية واحدة من المدارس الكلاسيكية التقليدية تكلم عن هذه المدرسة بالتفصيل ؟

.....

س4 : عرف مايأتي

1.الادارة 2. المدير 3. المهارة 4. تأثير هوثورن 5.التداؤب

.....

س5 : البيئة الخارجية العامة هي واحدة من مكونات البيئة الخارجية للمنظمة تكلم عن هذه البيئة بالتفصيل؟

.....

س6: قارن بين كلا من نظرية (y) ونظرية (x)؟

.....

مدرسة المادة
م. ميادة كاظم نتوش

م.د.شروق
رئيس القسم

جامعة البصرة
كلية الادارة والاقتصاد
قسم العلوم المالية والمصرفية
الدراسات الصباحية/المسائية

المرحلة : الأولى
المـــادة : الحاسبات
التاريـخ :١٨-12-2024
الوقت : ساعتين

أسئلة الامتحان النهائي للعام الدراسي 2025/2024

الدور الاول

ملاحظة: الأجابة على خمسة أسئلة فقط - لكل سؤال (10) درجة

س1/ ضع علامة صح امام العبارة الصحيحة وخطأ امام العبارة الخاطئة مع تصحيح الخطأ / (لكل فقرة (2) درجة)

1. من تصنيفات أنظمة التشغيل, أنظمة متعددة المهام.
2. تمثل بطاقات الشبكة أحدى مكونات شبكة الحاسوب الثانوية.
3. لربط حاسبات الشبكة مع بعضها البعض او مع الشبكات الأخرى يمكن أستخدام جهاز(الموزع).
4. يتم تصنيف الشبكات بناء على الحجم والمساحة والتوزع الجغرافي.
5. في الأنظمة متعددة البرامج يكون دور نظام التشغيل هنا تحميل برنامج واحد وتنفيذه وبعد اكتمال المهمة، يتم تحميل برنامج آخر وتنفيذه.

س2/ أملئ الفراغات التالية بما يناسبها من العبارات / (لكل فقرة (2) درجة)

1- ..... في هذا النوع من الأنظمة يبدأ المعالج بتنفيذ أحد البرامج، وإذا توقف البرنامج لأي سبب كان يقوم المعالج بالبدء بتنفيذ برنامج آخر.
2- ..... هي الأجهزة ذات المواصفات العادية (الشخصية) والتي تطلب الخدمات والبيانات من أجهزة الخادم.
3- ..... هي برامج يتم تنزيلها على أجهزة العملاء تقوم بالاتصال بالصفحات الإلكترونية المخزنة على أجهزة الخوادم.
4- تتمثل ..... للإنترنت بمجموعة البرامج والتطبيقات المحملة على أجهزة الحاسوب.
5- ..... هي الوسائل التي يتم بواسطتها تبادل البيانات بين الحاسوب الرئيسي والحواسيب الفرعية.

س3/ أختر الأجابة الصحيحة من بين الأقواس / (لكل فقرة (2) درجة)

1- وهو الجهاز المثبت داخل أو خارج الحاسوب اتهيئة الأتصال بشبكة الأنترنت.
(المودم - الراوتر – الخادم - جميع ما ذكر)

2- هو الذي يقوم بعملية تقسيم الملفات والمعلومات إلى حزم عبر الإنترنت وإرسالها إلى حاسب أخر

(الموجه - بروتوكول الإنترنت - الموزع - جميع ما ذكر)

3- ونعني استخدام قاعدة بيانات واحدة تحتوي على جميع المعلومات يستخدمها جميع المتصلين بالشبكة

(المشاركة في البيانات - سهولة تحديث وتطوير البرامج - محطات العمل - جميع ما ذكر)

4- من أبرز طرق الاتصال بالإنترنت .....

(الموزع - الاقمار الصناعية - بروتوكول الإنترنت - جميع ما ذكر)

5- يمكن تصنيف شبكات الحاسوب بأبسط أشكالها بناءا على.

(علاقة الأنظمة ببعضها – نوع وسيلة الأتصال – طرق التوصيل والهيكلية - جميع ما ذكر)

س4/ وضح المفاهيم والمصطلحات التالية: (لكل فقرة (2) درجة)

1- الحاسوب
2- الخادم
3- برتوكول الأنترنت
4- المودم
5- محطات العمل

س5/ وضح طرق الأتصال بالأنترنت مع توضيح واحدة منها بشكل تفصيلي.

س6/ تقدم شبكات الحاسوب مجموعة كبيرة ومتنوعة من الأمكانات والفوائد: وضحها بالتفصيل.

مع تمنياتي لكم بالنجاح

أ.م حيدر صلاح هاشم / م.م أسراء خيري عبد
مدرس المادة

م.د. شروق خلف لطيف
رئيس القسم

جامعة البصرة
كلية الإدارة والاقتصاد
قسم العلوم المالية والمصرفية
عبور دراسات صباحية
والمسائية

المادة : مبادئ المحاسبة
المرحلة : الاولى
الوقت : ساعتان
التاريخ : 1/2/2024

أسئلة الامتحان النهائي الكورس الأول/ الدور الأول/ للعام الدراسي 2025/2024
ملاحظة // الاجابة عن اربعة أسئلة فقط ((توزع الدرجة بالتساوي))

س1/ ماذا نقصد بمبدأ الافصاح التام ؟ وماهي اهم مفاهيم الافصاح ؟ اشرح ذلك بالتفصيل .

س2/ نفرض ان احد المحلات تتبع طريقة القيد المفرد في تسجيل عملياتها وقد امكن الحصول علي البيانات الاتية عن سنة 2020.

الحساب	2020/1/1	2020/12/31
اراضي	2000	1700
البضاعة	5000	6000
مدينون	؟	3000
صندوق	2000	1800
دائنون	2300	؟

البيانات الاضافية: 1- صافي المركز المالي اول الفترة 7400 دينار واخرالفترة8000 دينار .
2- بلغت المسحوبات خلال الفترة 1200 دينار والاضافات ؟؟؟؟ .
3- صافي ربح 1200 دينار .
المطلوب // استخراج البيانات الناقصة مستخدما طريقة القيد المفرد .

س3/
توفرت لديك البيانات التالية لمحلات البصرة التجارية
1- 2023/3/1 بدأت المحلات اعمالها بالموجودات والمطلوبات التالية
صندوق 25,000,000 دائنون 6,000,000 سيارات 10,000,000 اثاث 8,000,000 قروض طويلة الاجل 4,000,000 مصرف 40% من رصيد الصندوق اوراق دفع 20%من رصيد الدائنون راس المال ؟؟؟؟
2- 3/3 اقترضت المحلات من مصرف الرشيد مبلغ 2,000,000 دينار بمعدل فائدة سنوي 9% اودعتها في حسابها الجاري لدى المصرف .
3- 3/5 باعت الشركة اثاث بمبلغ 4,000,000 دينار استلمت نصفة نقد والباقي بالأجل الى التاجر محمد .
4- 3/7 قرر صاحب الشركة زيادة راس المال كالاتي 8,000,000 صندوق 3,000,000 اثاث 2,000,000دائنون
5- 3/9 اشترت المحلات اثاث بمبلغ 2,500,000 دينار بالأجل كما دفعت الشركة مصاريف نقل الاثاث والبالغة 200,000 دينار نقدا.
6- 3/10 سدد التاجر محمد 60% من الدين المترتب على بشيك.
7- 3/15 باعت المحلات الاثاث المتبقي نقدا
8- 3/20سددت الشركة اجمالي الدين المترتب عليها نقدا..
9- 11/3 سددت المحلات القرض مع الفوائد بشيك .

المطلوب // 1- تسجيل قيود اليومية الازمة
2- ترحيل وترصيد كل من حـ/ الصندوق و حـ / الاثاث ح/ دائنون

س4/الاتي قائمة المركز المالي لأحدى المنشآت التجارية في 2020/9/1

8,000,000 سيارات	26,000,000 راس المال
4,500,000 اثاث	6,500,000 دائنون
3,500,000 مدينون	
9,000,000 صندوق	
7,500,000 مصرف	
32,500,000	32,500,000

وقد تمت العمليات التالية خلال شهر تشرين الاول / 2020

1- تم ايداع مبلغ مقداره 3,000,000 دينار من حساب الصندوق الى حساب المصرف
2- قامت المنشأة ببيع اثاث بمقدار 2,500,000استلمت نصفة نقدا والباقي بالأجل .
3- سدد احد العملاء الدين المترتب علية نقدا والبالغ 1,000,000 دينار .
4- قامت المنشأة بشراء سيارة بمبلغ 6,000,000 دينار دفعت نصفة نقدا والباقي بالأجل .
5- قام صاحب المنشأة بزيادة راس المال بمقدار 8,000,000 دينار اودع 35% في المصرف والباقي بالصندوق.
6- قام صاحب المنشأة بسحب مبلغ 2,000,000 دينار من المصرف , 1500,000 دينار أثاث لحسابة الخاص .

المطلوب // 1- بيان اثر العمليات السابقة على عناصر قائمة المركز المالي للمنشأة .

1- اعداد قائمة المركز المالي بعد اجراء العمليات المالية أعلاه

س5 / ادناه حساب الصندوق في دفتر الاستاذ لاحد المحلات التجارية بعد ترحيل جميع المبالغ اليه .

م/ تسجيل القيود التي ظهرت في دفتر اليومية قبل الترحيل .

حـ/ الصندوق

مدين	دائن
7,500,000 حـ/ راس المال 2023/1/1	1,000,000 حـ/ المشتريات 2023/1/3
1,800,000 حـ/ المبيعات 2023/1/5	2,500,000 حـ/ الدائنون 2023/1/9
1,350,000 حـ/ المدينون 2023/1/7	1,500,000 حـ / المشتريات 2023/1/12
350,000 حـ/ ايراد عقار 2023/1/15	5,500,000 حـ / الاثاث 2023/1/17
	500,000 حـ/ الايجار 2023/1/20
11,000,000	11,000,000

مع تمنياتنا بالنجاح

مدرس المادة
م. قاسم محمد دهش

رئيس القسم
د .شروق خلف لطيف

جامعة البصرة
كلية الادارة والاقتصاد
قسم العلوم المالية والمصرفية
الدراستين المسائية و الصباحية

المرحلة : الاولى
المـادة : مبادئ الاقتصاد
التاريخ : ٢٤ / ١٢ / ٢٠٢٤
الوقت : ساعتين

أسئلة الامتحان النهائي الكورس الاول ٢٠٢٥-٢٠٢٤

العبور / الدور الاول

ملاحظة: الاجابة على اربعة اسئلة الدرجة توزع بالتساوي

س١) ارسم منحنى الطلب بالاعتماد على الجدوب الاتي :-

الكمية	٥٠	٤٠	٣٠	٢٠	١٠
السعر	٢	٤	٦	٨	١٠

س٢) عدد العوامل المؤثرة على العرض مع شرح مختصر .

س٣) احسب المرونة و حدد نوعها اذا علمت بان ارتفاع السعر من ٦ الى ١٥ دينار يؤدي الى ارتفاع الكمية من ٣ الى ٨ طن .

س٤) عدد و ارسم فقط خصائص منحنيات السواء .

س٥) احسب المنفعة الحدية من خلال المنفعة الكلية و التي كانت :

٥٠

٥٨

٦٢

٦٤

٦٥

مع امنياتنا لكم بالنجاح

مدرس المادة
ا.د احمد جاسم محمد

رئيس القسم
م.د شروق خلف

جامعة البصرة
كلية الادارة والاقتصاد
قسم العلوم المالية والمصرفية
للدراستين الصباحية والمسائية

المرحلة :الاولى - العبور
المادة : مبادئ احصاء 1
التاريخ : ٢٥ / ٨ / 2024
الوقت : ساعتان

أسئلة الامتحان النهائي للكورس الاول / الدور الاول العام الدراسي2024 - 2025

ملاحظة الاجابة عن اربعة اسئلة فقط لكل سؤال (12.5) درجة

س1/ في إحدى كليات الإدارة الاقتصاد تم إجراء استطلاع للرأي بمستوى الخدمات التنقية والتكنولوجية المطبقة في الكلية تطلب إجراء هذا النوع من الاستطلاع استخدام أسلوب العينات الاحتمالية، فإذا علمت ان حجم العينة هو (120) طالب وطالبة وان عدد الطلبة في الأقسام العلمية كان كما يلي :

الأقسام العلمية	الإدارة	المحاسبة	الاقتصاد	الإحصاء	العلوم المالية	نظم المعلومات
عدد الطلبة	500	600	300	100	400	100

حدد الحجم العينة المناسب الممكن اختياره من كل قسم

س2/ يريد مدير مصرف أن يتعرف على مستوى الخدمات المصرفية المقدمة من خلال اخذ اراء عدد من الزبائن اللذين لديهم حسابات مصرفية والبالغ عددهم (300) زبون، حيث تم اختيار (20) زبون باسلوب المعاينة الاسلوبية فلو تم اختيار الزبون الاول وليكن $K_1=5$ ما هو تسلسل اول اربع زبائن وتسلسل الزبون الاخير ضمن هذه العينة .

س3/ اكمل الفراغات التالية

1- التكرار النسبي يساوي ..... وان المجموع الكلي للتكرارات النسبية يساوي ..... .
2- الحد الحقيقي الاعلى لكل فئة = ... + $(\frac{1}{2})$.
3- ..... هي الجزء المختار من المجتمع بشرط ان تمثل كل خصائص المجتمع تمثيلاً دقيقاً.
4- المستطيل البياني يعتبر من اساليب العرض ..... .
5- الجدول الاحصائية البسيط هي ..... .

س4/ من بيانات جدول التوزيع التكراري التالي :

الفئات	7 – 11	12 - 16	17 - 21	22 – 26	27 - 31
f_i	5	7	8	2	4

المطلوب احسب

1- التكرار المئوي. -2- الحدود الحقيقية باستعمال مراكز الفئات.

س5/ في احد الدراسات الجغرافية تم تقسيم المجتمع الى اربع مناطق حسب بعض الصفات الجغرافية وتم سحب عينة عشوائية من كل منطقة كما موضحة في ادناه

المنطقة – حجم الطبقة	2500	B	1500	D
الجزء المختار من كل منطقة	a	b	350	800

علماً ان حجم المجتمع 9000 احسب حجوم الطبقات والاجزاء المختارة المفقودة.

تمنياتنا لكم بالنجاح والتوفيق

م.د. احمد هشام محمد
مدرس المادة

م. د. شروق خلف لطيف
رئيس القسم

المرحلة الثانية

ك1

وزارة التعليم العالي والبحث العلمي
جامعة البصرة
كلية الادارة والاقتصاد
قسم العلوم المالية والمصرفية
الدراسة الصباحية والمسائية

المادة: الرياضيات المالية
المرحلة: الثانية
التاريخ: 17/ 2/ 2024
الوقت: ساعتين

اسئلة الامتحان النهائي الكورس الاول (الدور الاول) للعام 2025/2024

ملاحظة: الاجابة عن خمسة اسئلة فقط وتوزع الدرجة بالتساوي

س1 // يودع شخص مبلغ 1000 $ في أحد المصارف في بداية كل خمسة أشهر ولمدة أربع سنوات وشهرين بمعدل فائدة 11 % سنوياً، فما هو رصيد هذا الشخص بعد خمس سنوات؟

س2 // اقترض شخص مبلغ 7000 $ على أساس سداده بعد خمس سنوات مع دفع الفوائد بمعدل فائدة 9% سنوياً بصورة دورية متساوية في نهاية كل ستة أشهر وبعد القسط الخامس طلب تأجيل ما تبقى الى تاريخ استحقاق القسط الأخير مع تحمله فوائد تأجيل بمعدل 10% سنوياً، فما هو المبلغ الواجب دفعه في ذلك التاريخ؟

س3 // إذا علمت ان شخصاً ما قد أودع مبلغ في الخامس عشر من شهر كانون الثاني عام 2024، وفي الرابع والعشرون من شهر آب عام 2024 كان رصيده 800 $، ما هو المبلغ المودع إذا علمت ان معدل الفائدة المعتمد من قبل المصرف 6% وذلك بالاعتماد على الفائدة التجارية؟

س4 // يودع شخص مبلغ 800 $ لدى مصرف في نهاية كل ثلاثة أشهر ولمدة ثلاث سنوات ونصف بمعدل فائدة 8 % سنوياً، فيما يسحب مبلغ 200 $ في بداية كل شهرين ولمدة ثلاث سنوات ونصف كذلك بمعدل فائدة 7% سنوياً، ما هو رصيد هذا الشخص في نهاية المدة؟

س5 // مبلغان مجموعهما 8000 $ أودع الاول لمدة أربع سنوات بمعدل فائدة 10% سنوياً فيما أودع الثاني لمدة ثلاث سنوات بمعدل فائدة 11% سنوياً فكان مجموع فائدتهما 1800 $، فما هو مقدار كل من المبلغين وما هي فائدة كل مبلغ؟

س6 // أودع شخص مبلغ 5000 $ لدى مصرف بتاريخ السادس عشر من شهر نيسان عام 2021 ولغاية التاسع من شهر تشرين الثاني عام 2021، فما هو مقدار الفائدة الصحيحة المقابلة لفائدة تجارية مقدارها 260 $ وما هو مقدار معدل الفائدة السنوي المعتمد؟

مع تمنياتنا لكم بالنجاح والموفقية

م.م. عبدالله محمد راضي	أ.م.د.عقيل عبد محمد عباس	م.د. شروق خلف لطيف
مدرس المادة	مدرس المادة	رئيس القسم

جامعة البصرة
كلية الادارة والاقتصاد
قسم العلوم المالية والمصرفية
الدراسات الصباحية و المسائية

المرحلة :الثانية
المادة : الحاسبات
التاريخ : ٩/ ١٢/ 2024
الوقت : ساعتين

أسئلة الامتحان النهائي - الكورس الاول - العام الدراسي 2024 – 2025
(الدور الاول)

ملاحظة: الأجابة على خمسة أسئلة فقط - لكل سؤال (10) درجة (توزع الدرجات بالتساوى)

س1/ عرف كلاً مما يأتي

1- قواعد البيانات
2- الملف
3- تكرار البيانات
4- نظام معالجة البيانات
5- مدير قواعد البيانات

س2/ املئ الفراغات التالية بما يناسبها

1- من اهم العمليات والمعالجات التي يمكن اجراءها على الملفات العشـــوائية هي ..... ، ..... ، ..... ، ..... و ..... .
2- ان من اهم المميزات التي يوفرها عدم التكرار في البيانات في انظمة قواعد البيانات هي ..... و ..... .
3- يطلق على الطريقة التي يمكن من خلالها الوصـــول الى بيانات الملفات المفهرســـة وبشـــكل تتابعي هي ..... .
4- تعرف ..... على انها مجموعة من الحوادث او الاحداث غير المنظمة وتعبر عن البيانات الخام (الاصلية).
5- ان من الوظائف الأساسية لمحللي قواعد البيانات هي ..... و ..... .

س3/ ضع علامة صح امام العبارة الصحيحة وخطأ امام العبارة الخاطئة مع تصحيح الخطأ

1- يقصد بالمعالجة المتعددة للمستخدمين هي السماح لعدة مستخدمين بالتعامل والوصول الى قواعد البيانات في أوقات متتابعة.
2- لاتحتاج الملفات العشوائية الى برمجيات معقدة والى صيغ لايجاد العلاقات بين المفتاح والموقع الفيزيائي.
3- ان تحديد متطلبات مستخدمي قواعد البيانات هو أحد مسؤوليات مبرمجي قواعد البيانات.
4- تتميز انظمة قواعد البيانات بالقدرة على العزل بين البيانات والبرامج والتطبيقات.
5- تعد مخاطر تداخل البيانات المشتركة أحد محددات أستخدام أنظمة قواعد البيانات.

س4/ وضح الدور الأساسي لنظام قواعد البيانات.

س5/ وضح بشكل تفصلي مفهوم الملفات التتابعية .

س6/ وضح بالتفصيل دور مصممين قواعد البيانات.

تمنياتنا لكم بالنجاح والتوفيق

أ.م. حيدر صلاح هاشم م.د. احمد هشام محمد
مدرس المادة

م .د. شروق خلف لطيف
رئيس القسم

جامعة البصرة
كلية الادارة والاقتصاد
قسم العلوم المالية والمصرفية
الدراسات الصباحية و المسائية

المرحلة :الثانية
المـــادة :تجارة الكترونية
التاريـخ :24/ 12/ 2024
الوقت : ساعتان
العام الدراسي2024 – 2025

أسئلة الامتحان النهائي للكورس الأول الدور الاول

اسم الطالب ---------- الشعبة -------

ملاحظة / الإجابة تكون على أربعة أسئلة فقط وتوزع الدرجات على الأسئلة بالتساوي

السؤال الأول : اختر الإجابة الصحيحة ما بين الخيارات

1- اكثر دولة تكون فيها نسبة التجارة الالكترونية الى الناتج المحلى الإجمالي هي كوريا الجنوبية وبنسبة
ا- 70% ب – 76% ج – 80% د- 79%

2- حجم مبيعات التجارة الالكترونية على المستوى العالمي في عام 2020 بلغت
ا- 25,590 مليار دولار ب- 26,320 مليار دولار ج- 26,990 مليار دولار د – 26,673 مليار دولار

3- من اكبر شركات التسوق الالكتروني عبر الانترنت بين مؤسسات الاعمال والمستهلكين شركة
ا- شركة e PAY ب- شركة امازون ج- شركة اكسيديا د- شركة علي بابا

4- تطورت مبيعات التجارة الالكترونية في الامارات العربية المتحدة خلال (2016- 2022) ب
ا- من 5 الى 75 مليار ب- من 6 الى 56 مليار ج – من 7 الى 8 مليار د- من 7,5 الى 27,1 مليار

5- يبلغ ترتيب العراق في مؤشر التجارة الالكترونية من الشركات الى المستهلكين في عام 2020
ا- 37 ب- 96 ج- 129 د- 147

6- بلغ اعلى مؤشر لدرجة الموثوقية البريدية في الدول العربية عام 2019 نسبة 74% في دولة
ا- الامارات ب- لبنان ج- السعودية د- الكويت

7- اكثر فئات السلع التي يتم طلبها في التجارة الالكترونية في المملكة لعام 2018 هي
ا- الملابس والعاب الكومبيوتر ب- الملابس والمنتجات المالية ج- الملابس ومستحضرات التجميل

8- من اكثر وسائل الدفع المستخدمة في عملية الشراء عن طريق الانترنت في السعودية كانت
أ- بطاقات الائتمان ب- الحساب المالي المحمول ج - الدفع عند الاستلام د - بطاقة الصراف الآلي

السؤال الثاني : اكمل الفراغات التالية بالعبارات المناسبة :

1- هو عباره عن علامة شخصيه تتخذ شكل حروف او ارقام او رموز او إشارات او أصوات او غيرها وتكون ذات طابع متفرد يدل على صاحبة ويتم اعتماده من جهة التصديق ---------

2- هو كل وثيقة مستخرجة من وسائل الاتصال العلمي الحديثة كالفاكس والتليكس والحاسب الآلي وتكون مادة قابلة للتمغنط ويقسم الى قسمين رسمي وعادي ----------

3- هي مدخل موحد للوصول الى جميع الخدمات والمعلومات التي توفرها الشبكة المعلوماتية ومنها ما يكون تجارى او شخصي او تعاوني او للنشر --------

4- تشمل وظيفته كل الأنشطة وطلبات التفاوض وتقييد الطلبات وإدارة عمليات التخزين والتعامل مع الموردين والمحاسبة الإدارية والمالية وتجهيز طلبات الشحن والتوصيل للمستهلك ----------

5- هو محل يضم التعاملات والعلاقات من اجل تبادل المنتجات والخدمات والأموال والمعلومات ويتكون من باعة ومشترين -------

6- يسرى على ---------- قانون الدولة التي يوجد فيها الموطن المشترك اذا اتحدا موطنا فاذا اختلفا يسري قانون الدولة التي تم فيها العقد .

7- الصورة الثانية من التوقيع الالكتروني تكون ----------

8- من مميزات العقد الالكتروني انه يغلب عليه الطابع --------- .

السؤال الثالث : حدد اذا كانت العباره صحيحة ام خاطئة ثم صحح الخطا ان وجد

1- ان ضابط الموطن المشترك للمتعاقدين يعد من احد ضوابط الاسناد الأساسية التي يلجا اليها القاضي عند عدم اختيار احد اطراف العقد لقانون يحكم عقدهم .

2- منذ العام 1992 أصبحت معظم الشركات الكبيرة والمتوسطة لها موقع الكتروني .

3- هناك عدة أنواع للتجارة ف اذا كانت التجارة تجرى داخل حدود البلد فانها تسمى تجارة المفرد .

4- ان C 2 B يقصد بها نوع من أنواع التبادل في التجارة الالكترونية يتم ما بين مؤسسات الاعمال ب اعتبارها الطرف البائع والحكومة ب اعتبارها الطرف المشترى.

5- يسمى الكتالوج الذي يصمم على أساس طلب الزبون حول منتجات محدده هو الكتالوج الورقي..

6- من اهم نقاط الاهمية للتجارة الالكترونية للشركات انها ساعدت ربات البيوت بتحقيق دخل إضافي دون اللجوء الى الخروج من منازلهن .

7- التسارع التكنولوجي يشكل خطر على التجارة الالكترونية ويعد من المخاطر التي لا يمكن التعامل معها واكتشافها .

8- عدم كفاءة التسعير من الممكن ان تظهر عندما يبرز دور الوسيط في التعامل الالكتروني .

السؤال الرابع : اكتب في مقال لا يقل عن صفحتين حول مفهوم العقد الالكتروني , وعدد خصائص العقود الالكترونية , وهل تعد العقود الالكترونية عقود اذعان ام عقود رضائية ؟ وكيف يتم التمييز بين العقود التي تتم داخل الشبكة الالكترونية والعقود التي تتم من خلال البريد الالكتروني ؟ مع ذكر الأمثلة .

السؤال الخامس : اجب عن النقاط التالية

1- تحدث عن إيجابيات وسلبيات التجارة الالكترونية.

2- في حالة حدوث نزاع حول عملية تبادل الكتروني بين بائع من هولندا ومشتري من العراق علما ان الخلل كان من البائع وتمت كتابة العقد في مؤسسة لكتابة العقود في النرويج ولم يتم الاتفاق بين الطرفين حول القانون الذي يتم اللجوء اليه . ما هو القانون الذي يتم تطبيقه لحل هذا الخلاف كوسيلة لتسوية المنازعات؟ وما هي الدلائل القانونية التي تستند لها في اجابتك .

تمنياتنا لكم بالنجاح والتوفيق

أ.م د.راضي عبيد نغيمش	د. ازهار عبد اللطيف	د. شروق خلف لطيف
مدرس المادة	مدرس المادة	رئيس القسم

جامعة البصرة
كلية الادارة والاقتصاد
قسم العلوم المالية والمصرفية
الدراسات الصباحية والمسائية

المرحلة: الثانية
المـــادة : مالية عامة
التاريـخ : 2/ 1/ 2025
الوقت : ساعتان

أسئلة الامتحان النهائي الكورس الأول / الدور الاول
للعام الدراسي 2024-2025

الاسم ..... الرقم ..... الشعبة .....

ملاحظة: اجب عن اربعة أسئلة فقط لكل سؤال (12.5 درجة)، مستخدما الاشكال البيانية والمعادلات اينما وجدت.

س١: توفرت لديك البيانات التالية:

$C = 10 + 0.6\,y \qquad , I = 8 + 0.2\,y$

المطلوب ما يلي:

١- جد مقدار الدخل التوازني مستخدما الشرط الثاني.

٢- جد مقدار التغير في الدخل اذا علمت ان (G = 10) مستخدما الشرط الاول مع تفسير النتيجة.

٣- جد مقدار الدخل التوازني اذا علمت ان (T = 5) وبوجود الاستثمار التلقائي فقط.

٤- اثبت ان قيمة المضاعف المركب > قيمة المضاعف البسيط .

****

س٢: اذكر اهم المميزات والاسس التي قامت عليها نظرية المالية التقليدية والمالية الحديثة، مع توضيح الفرق الرئيسي بين هدف المالية في كلا النظريتين.

****

س٣: أ- وضح اهم العوامل بالتفصيل التي تلعب دورا في تحديد حجم النفقات العامة...

ب- وضح اهم المعايير المستخدمة للتميز بين الحاجة العامة والحاجة الخاصة ، موضحا المبرر وراء هذا التمييز.

****

س٤: عرف الموازنة العامة وفقا لمفهوم الفكر الحديث، مع توضيح اهم سماتها وبيان قواعدها، بالتفصيل.

****

س٥: تعتبر الضرائب مصدرا مهما من مصادر الايرادات العامة في الفكر الحديث .. وضح الاتي بالتفصيل:

١- مفهوم الضريبة .

٢- مبررات فرض الضريبة.

٣- اهم انواع الضرائب على الانفاق العام.

٤- قواعد الضريبة.

أرجو لكم التوفيق

م.م. اسيا علي هادي
مدرس المادة

م. بان ياسين مكي
مدرس المادة

أ.م.د. مهدي صالح حنوش
مدرس المادة

م.د. شروق خلف لطيف
رئيس القسم

جامعة البصرة
كلية الإدارة والاقتصاد
قسم العلوم المالية والمصرفية

أسئلة الامتحان النهائي
الكورس الأول- الدور الأول
للعام الدراسي ٢٠٢٤-٢٠٢٥

المادة: جرائم البعث
المرحلة: الثانية
التاريخ: ٣١/ ١٢/ ٢٠٢٤
الوقت: ساعتان

ملاحظة: أجب عن خمسة أسئلة فقط، لكل سؤال (١٠ درجات)

س١/ ما أبرز قضايا وجرائم نظام البعث التي نظرت فيها المحكمة الجنائية العليا؟ اذكرها وفق التسلسل الزمني، ثم اشرح اثنين منها .

س٢/ ضع (صح) أو (خطأ) أمام العبارات التالية، مع تصحيح الخطأ إن وجد.

١. إن تجنيد الفتوات أو ما يطلق عليهم بالمصطلح العراقي الشعبي "الأشقياء" للعمل ضمن الأجهزة القمعية هو من آلية الضغط والعقاب النفسي.

٢. يصنف التلوث القائم من المخلفات الحربية إلى سبعة أقسام هي حقول الألغام وغيرها.

٣. ارتكب نظام البعث وفق توثيق قانون المحكمة الجنائية العراقية العليا جرائم كالتدخل في شؤون القضاء أو محاولة التأثير في أعمال وهدر الثروة الوطنية.

٤. إن الدستور بشكل عام يتحمل مسؤولية تحقيق التوازن الذي يوقف الصراع بين مصلحة المجتمع من جهة، ومصلحة الفرد من جهة أخرى.

٥. إن الأفعال والسلوكيات التي تنتهك المعتقدات والقيم الدينية لشخص أو مجتمع ويندرج تحتها ازدراء الأديان هو علم الشريعة.

س٣/ عدد سبعاً من انتهاكات القوانين العراقية التي شملت صور انتهاكات حقوق الإنسان وجرائم السلطة.

س٤/ عدد أهم الجرائم البيئية التي حدثت في العراق، ثم اشرح اثنين منها.

س٥/ بيّن المقصود بسياسة الأرض المحروقة بشكل مفصل.

س٦/ افتعل نظام البعث جملة من الظواهر والآليات عند تسنمه السلطة عام ١٩٦٨م، بهدف إحداث تغييرات عميقة في سيكولوجية الإنسان العراقي عددها، ثم اشرح اثنين منها.

إجابة موفقة أرجوها لكم

مدرس المادة	مدرسة المادة	رئيس القسم
م. د. عدي فاضل عباس	م. م. إسراء خيري عبد	م. د. شروق خلف لطيف

جامعة البصرة
كلية الإدارة والاقتصاد
قسم العلوم المالية والمصرفية
الدراسات الصباحية والمسائية

المادة : نقود ومصارف
المرحلة : الثانية
الوقت : ساعتين
التاريخ: 2024/12/29

إسئلة الامتحان النهائي/ الكورس الأول (الدور الثاني)/ للعام الدراسي 2025/2024

ملاحظة: الإجابة عن أربعة أسئلة فقط ولكل سؤال 12.5 درجة

س1/ ظهرت لديك البيانات التالية:
كمية النقود في التداول 20000000 دينار ، وسرعة الدوران التبادلية للنقود 5، وسرعة الدوران الدخلية 7؟ المطلوب إيجاد
1- حجم المعاملات
2- الدخل القومي

س2/ تؤثر السيولة المصرفية بشكل كبير على النشاط المصرفي وبخاصة الائتمان المصرفي؟ من خلال ذلك بين مفهوم السيولة المصرفية أولا ومن ثم بين ماهي العوامل التي تؤثر على السيولة المصرفية ثانيا.

س3/ عرف نظام المقايضة أولا، ثم بين اهم الصعوبات التي يواجهها ثانيا

س4/ املا الفراغات التالية بما يناسبها
1- يتم ابراء الذمم بين الدائن والمدين في نظام المقايضة عن طريق .....
2- سميت الأوراق النقدية بالنقود النائبة او الممثلة .....
3- تمثل الودائع المصرفية الآجلة والادخارية والأسهم والسندات خزين.....
4- استخدمت الشهادات التي يصدرها الصيارفة في .....
5- تنص قاعدة السبيكة الذهبية بمنع استخدام الذهب في التداول ويقتصر استعماله .....

س5/ اختر الإجابة الصحيحة
1- تخلت العديد من الدول عن قاعدة المسكوكات الذهبية ابان قيام الحرب العالمية الأولى بسبب؟
أ- ارتفاع نفقات الحرب ب-انشغال الدول في الحرب ج- التفرغ للإنتاج الحربي د- لا شيء مما ذكر
2- تستخدم النقود كأرصدة نقدية لضمان المستقبل ومن اجل الحصول على إيرادات إضافية ويتم ذلك من خلال؟
أ- الاكتناز ب- تكوين محفظة استثمارية ج- الشيخوخة د- لا شيء مما ذكر
3- كلما زادت عدد السلع المعروضة في السوق في ظل نظام المقايضة زادت صعوبة تقدير قيمتها بسبب؟
أ- اتساع السوق ب- انفصال الأسواق عن بعضها ج- عدم توافق الرغبات د- لا شيء مما ذكر
4- تستخدم النقود لتسهيل عمليات البيع والشراء وذلك فهي أداة تمنح صاحبها القدرة؟
أ- تسوية المدفوعات الآجلة ب- سداد الديون ج- شراء الأسهم والسندات د- لا شيء مما ذكر
5- تمثل نقود الودائع المصرفية بالإيداعات التي تتخذ شكل؟
أ- ودائع التوفير ب- الودائع الآجلة ج- الودائع الجارية د- لا شيء مما ذكر

الأستاذ الدكتور
نعيم صباح جراح
مدرس المادة

الأستاذ المساعد الدكتور
احمد جبر سالم العبوده
مدرس المادة

المدرس الدكتور
شروق خلف لطيف
رئيس القسم

جامعة البصرة
كلية الإدارة والاقتصاد
قسم العلوم المالية والمصرفية
الدراسات الصباحية و المسائية

المرحلة: الثانية
المادة: الإدارة المالية
التاريخ 22/12/2024
الوقت: ساعتان

أسئلة امتحانات النهائية الكورس الأول الدور (الأول) للعام الدراسي 2024-2025

ملاحظة : الإجابة عن اربعة اسئلة فقط. (توزع الدرجات بالتساوي)

س1 / اجب عن ما يلي:

أ- وضح تأثير التضخم على قرارات الادارة المالية

ب- وضح من خلال الشكل دور المدير المالي في تحقيق هدف المنشأة.

****

س٢/ ظهرت البيانات التالية لشركة البصرة في 2022/12/31 و 2023/12/31 وكما يلي :

البيان	2022	2023
النقدية	900000	1000000
الحسابات المدينة	1000000	1500000
المخزون	400000	500000
مجموع الموجودات المتداولة	2300000	3000000
صافي الموجودات الثابتة	2700000	3000000
مجموع الموجودات	5000000	6000000

البيان	2022	2023
المطلوبات المتداولة	2000000	2000000
المطلوبات طويلة الأجل	1000000	1500000
حق الملكية	2000000	2500000
مجموع المطلوبات وحق الملكية	5000000	6000000

معيار الصناعة
- نسبة التداول 2
- نسبة هامش الدخل التشغيلي 15 %
- دوران الحسابات المدينة 10.4مرة
- نسبة ROE 22%
- نسبة السيولة السريعة 1.25
- عدد تغطية الارباح للفوائد 5.5 مرة

أوجد

١- نسبة التداول

٢- نسبة هامش الدخل التشغيلي

٣- دوران الحسابات المدينة

٤- ROE

٥- نسبة السيولة السريعة

٦- عدد تغطية الارباح للفوائد

علماً أن صافي الدخل للشركة 595000 دينار صافي المبيعات 11000000 دينار ، EBIT 750000 دينار، الفوائد لعام 2021 بلغت 175000 دينار.

****

س٣: ظهرت البيانات التالية لشركة الفيحاء عن السنة المنتهية في 31 / 12 / 2022 و 31 / 12 / 2023 على النحو التالي (المبلغ بألاف الدنانير)

البيان	2022	2023
ايرادات المبيعات	420000	580000
تكلفة المبيعات	230000	380000
صافي الايرادات		
المصاريف التشغيلية		
ادارية	12	12
انتاجية	25	35
تسويقية	13	14
مجموع المصاريف التشغيلية		

اجمالي الدخل		
ايرادات اخرى	25	10
مصاريف اخرى	20	25
صافي الدخل قبل الفوائد		
الفوائد 5 %		
صافي الدخل قبل الضرائب		
الضرائب 6%		
صافي الدخل		

اوجد صافي الدخل و التحليل الرأسي لسنة (2022) اذا علمت ان معيار الصناعة : ايرادات المبيعات (221.1) ، صافي الدخل قبل الفوائد (99.97) ، صافي الدخل (89.3) .

****

س٤/ كونك محلل مالي في سوق العراق للأوراق المالية، حلل البيانات لشركة الفيحاء بالسؤال (٣) باستخدام التحليل الافقي ،اذا علمت ان معيار الصناعة لتحليل الأفقي كان : ايرادات المبيعات (118)
اجمالي الارباح (72) ، صافي الدخل قبل الفوائد (85) ، صافي الدخل (26) مع بيان رأيك.

****

س٥/ ظهرت البيانات التالية لشركة كربلاء لصناعات الغذائية في 31 / 12 / 2023 :
صافي المبيعات (2250) الف دينار ، حق الملكية (187.5) الف دينار ، مجموع المطلوبات الى حق الملكية (80 %) ، دوران الموجودات الثابتة (20) مرة ، مدة التحصيل 18 يوم.
اوجد ما يلي : (اجب عن اربعة فقط)

١- النقدية
٢- الحسابات المدينة
٣- المخزون
٤- دوران الموجودات
٥- المطلوبات طويلة الأجل

مع تمنياتي لكم بالتوفيق

مدرس المادة
ا.د. نعيم صباح جراح

رئيس القسم
م.د. شروق خلف لطيف

جامعة البصرة
كلية الادارة والاقتصاد
قسم العلوم المالية والمصرفية

أسئلة الامتحان النهائي
للفصل الدراسي الاول 2024-2025
الدور (الاول)

المادة: المحاسبة المتوسطة
الدراسات:الصباحيةوالمسائية
التاريخ: 26/12/ 2024
الوقت: ساعتان

ملاحظة// الإجابة عن أربعة أسئلة فقط وتوزع الدرجة بالتساوي.

س1// اختر الإجابة الصحيحة من بين كل مما ياتي.

1- الايراد المستلم مقدماً هو احد الاتي.
أ- الذي استلم فعلاً عن السنة القادمة.
ب- الذي استلم فعلاً خلال السنة السابقة.
ت- الذي استلم فعلاً نهاية السنة الحالية.
ث- لا شيء مما سبق.

2- المصروف المدفوع مقدما هو احد الاتي.
أ- الذي دفع فعلا من قبل الشركة لسنة تالية.
ب- الذي استحق على الشركة ولم يدفع.
ت- الذي دفع فعلا من قبل الشركة خلال السنة الحالية.
ث- لا شيء مما ذكر.

3- يظهر الايراد المستحق عندما يكون.
أ- الرصيد الظاهر في السجلات اقل من الرصيد الحقيقي.
ب- الرصيد الظاهر في السجلات اكبر من الرصيد الحقيقي.
ت- الرصيد الحقيقي اكبر من الرصيد الظاهر في السجلات.
ث- لا شي مما ذكر.

4- يظهر المصروف المستحق عندما يكون.
أ- الرصيد الظاهر في السجلات اقل من الرصيد الحقيقي.
ب- الرصيد الظاهر في السجلات اكبر من الرصيد الحقيقي.
ت- الرصيد الحقيقي اكبر من الرصيد الظاهر في السجلات.
ث- لاشي مما ذكر.

5- رصيد الرواتب 3000 دينار، وموظف راتبه 420 دينار لم يدفع له راتب شهر 12 فالجانب الدائن من التسوية.
أ- 2580 رواتب مستحقة.
ب- 420 رواتب.
ت- 420 رواتب مستحقة.
ث- لا شيء مما ذكر.

س2// في 2023/7/31 ظهر رصيد حساب البنك في سجلات شركة النهار دائنا بمبلغ 30,000 دينار، فيما ظهر رصيد حساب البنك مديناً بمبلغ 24,500 دينار، وعند البحث عن أسباب الاختلاف بين الرصيدين تبين الاتي:

1- هنالك ايداعات سجلتها الشركة في سجلاتها لم تظهر في كشف البنك بمبلغ 62,500 دينار.
2- حصل البنك مبلغ 45,500 دينار عن أوراق قبض مقابل رسوم تحصيل 5000 دينار، وأضاف البنك فوائد دائنة عن أوراق قبض المحصلة بمبلغ 7,500 دينار.
3- سدد البنك عن الشركة كمبيالة بمبلغ 45,000 دينار خصم قيمتها من حساب الشركة.
4- الشيكات(302) بمبلغ 30,000 دينار و(306) بمبلغ 24,000 دينار سحبت على الشركة لم تظهر في كشف البنك.

المطلوب// اعداد مطابقة كشف البنك واثبات قيود التسوية الازمة مع تصوير حساب البنك.

س3// في بداية شهر تموز من عام 2023 قررت شركة البصرة التجارية انشاء صندوق للمصروفات النثرية بمبلغ 6,000 دينار بموجب صك، وخلال الشهر صرفت المبالغ الاتية.
1,200 دينار مستلزمات تنظيف، 4,100 دينار مصاريف ضيافة، وفي نهاية الشهر جرى تعزيز المبلغ بصك.
بتاريخ 11/30 تم تكليف موظف اخر بإدارة صندوق المصروفات النثرية وقدم المسؤول الأول الفواتير وقوائم الحساب الاتية.
فاتورة بمبلغ 3,000 دينار مستلزمات مكتبية، قائمة حساب بمبلغ 2,000 دينار أجور عما تنظيف، قائمة حساب بمبلغ 2,500 أجور نقل.
المطلوب// تسجيل قيود اليومية اللازمة وتصوير حساب صندوق المصروفات النثرية.

س4// في 2023/12/31 وعند جرد النقدية في الصندوق لشركة البصرة التجارية وجد انها بلغت 80,000 دينار، فيما بلغ الرصيد الدفتري 65,000 دينار، وبعد التحري عن أسباب عدم التطابق لم تتمكن لجنة الجرد من التعرف الأسباب التي أدت الى وجود هذا الفرق بين الرصيدين.
المطلوب// تسجيل قيود اليومية اللازمة لمعالجة الحالة أعلاه، وتصوير حساب الصندوق والزيادة في الصندوق، وبافتراض ان أسباب الفرق لم تكشف، ما هي الإجراءات الواجب اتباعها بعد المدة المحددة بوجب القانون.

س5// الاتي بعض الأرصدة المستخرجة من ميزان المراجعة قبل التسويات لشركة البصرة التجارية في 2023/12/31

الأرصدة المدينة	البيان	الأرصدة الدائنة	البيان
1,000,000	تامين مدفوع مقدما	750,000	ايراد أوراق مالية
1,000,000	مصاريف الاتصالات	3,000,000	ايراد عقار مستلم مقدما
2,000,000	الرواتب		

وعند الجرد تبين الاتي:
1- ان قسط التامين السنوي مدفوع للفترة من 2023/4/1 ولغاية 2024/3/31.
2- ان مصاريف الاتصالات السنوية تبلغ 750,000 دينار.
3- ان الرواتب السنوية 2,400,000 دينار.
4- ان ايراد الأوراق المالية السنوي 800,000 دينار.
5- ان مبلغ ايراد العقار الشهري هو 200,000 دينار.
المطلوب// قيود التسوية والاغلاق.

مع تمنياتنا لكم بالنجاح

م.م سلام صدام مهر
مدرس المادة

م.د. شروق خلف لطيف
رئيس القسم

المرحلة الثالثة

ك1

جامعة البصرة
كلية الادارة والاقتصاد
قسم العلوم المالية والمصرفية
الدراسات الصباحية والمسائية

المرحلة : الثالثة
المـــادة :نظم المعلومات المالية والمصرفية
التاريـخ ٢٣/٧/٢٠٢٤
الوقت : ساعتان

أسئلة امتحان النهائي الكورس الأول/ الدور (الاول) للعام الدراسي 2025/2024

الاسم .....الرقم .....الشعبة .....

ملاحظة: الإجابة عن أربعة أسئلة وتوزع الدرجة بالتساوي.

س1: ارتفعت أهمية نظم المعلومات في الوقت الحالي بدرجة كبيرة، بحيث ادرك الكثير من القائمين على الاعمال والمشاريع بهذه الأهمية من اجل البقاء في مجال المنافسة، ماهي أهمية نظم المعلومات وضحها بالتفصيل؟

س2: أ- ما هي اهم الخطوات التي يتم من خلالها الوصول الى نظام معلومات يشمل كافة الجوانب المالية والمصرفية، اذكرها.

ب- ماهي اهم الاتجاهات الحديثة لنظم المعلومات، وضحها بالتفصيل مع الرسم؟

س3: أ- ماهي اهم الخصائص التي تتميز بها نظم المعلومات المالية والمصرفية الحديثة، وضحها بالتفصيل.

ب- ماهي اهم الأنظمة التي تنطوي تحت نظم المعلومات المالية والمصرفية، اذكرها.

س4: أ- ماهي اهم وظائف نظم المعلومات المالية والمصرفية الحديثة؟

ب- تعد الموارد البشرية والمادية من اهم المكونات لنظم المعلومات، تكلم عنها بشكل مفصل.

س5:أ- هناك اطار عام ينظم عمل نظم المعلومات المالية والمصرفية الحديثة بشكل جيد ولايمكن لتلك النظم ان تعمل دون هذا الاطار وذلك بحسب طبيعة تلك النظم، ماهو هذا الاطار وضحه بالتفصيل؟

ب- ان نظام المعلومات يتكون من ثلاث مكونات رئيسة، وضحها مع الرسم لهذه المكونات فضلا عن رسم مخطط يوضح هرمية البيانات والمعلومات.

مع تمنياتي لكم بالنجاح

أ.م.د.فايزة حسن مسجت
مدرس المادة

م.د. شروق خلف لطيف
رئيس القسم

جامعة البصرة
كلية الادارة والاقتصاد
قسم العلوم المالية والمصرفية

المرحلة :الثالثة
المـــادة :بحوث عمليات
التاريـخ : 25 /12/ 2024
الوقت : ساعتان

أسئلة الامتحان النهائي للكورس الاول الدور الاول العام الدراسي 2024 – 2025

ملاحظة : الاجابة عن اربع اسئلة فقط وتوزع الدرجة بالتساوي لكل سؤال (12.5 درجة) :

السؤال الاول : اجب بكلمـــة صح او خطأ مع تصحيح الخطأ ان وجد ..

1. الطريقة البيانية هي واحدة من الطرق المستخدمة في حل مشكلات البرمجة الخطية ، وبموجبها يتم تحويل قيود النموذج من متباينات الى معادلات من خلال اضافة متغيرات صناعية يرمز لها بالرمز R وحسب عدد قيود النموذج ؟
2. في طريقة Big M يتم تحويل القيود الى معادلات من خلال اضافة متغير وهمي و طرح متغير صناعي اذا كانت داله هدف النموذج من نوع Max Profit ؟
3. واحد من شروط الشكل القياسي(المعياري) في نماذج البرمجة الخطية هو يجب ان يكون القيد على شكل متباينة من نوع اصغر او يساوي فقط ؟
4. في النموذج المقابل دائما تكون معاملات المتغيرات في داله الهدف هي ذاتها قيم الجانب الايمن من قيود النموذج الاولي ؟
5. منطقة الحل الامثل في الطريقة البيانية تكون في الجزء الاسفل وباتجاه نقطة الاصل عندما تكون قيود النموذج من نوع اصغر او يساوي (≤) ؟
6. في طريقة Big M دائما يكون معامل المتغير الصناعي + M في داله الهدف بصرف النظر عن نوعها ؟

السؤال الثاني : حول صيغة البرمجة الخطية الاتية الى النموذج المقابل ..

$$\text{Max Profit} = 2X_1 + 3X_2$$

S.To

$$6X_1 + 4X_2 \le 16$$

$$5X_1 + 10X_2 \ge 15$$

$$7X_1 + X_2 = 30$$

السؤال الثالث : اوجد حل امثل للنموذج الاتي و الخاص بشركة الخيرات التي تنتج سلعتان وتسعى الى تدنية كلف انتاجها مستخدما الطريقة البيانية (Graphical Method) .

$$\text{Min cost} = 10X_1 + 7X_2$$

S.To

$$5X_1 + 3X_2 \ge 30$$

$$2X_1 + 3X_2 \ge 21$$

$$X_1 \; X_2 \ge 0$$

السؤال الرابع : حول الشكل العام الاتي للصيغة القانونية و المعيارية

$$\text{Min cost} = 7X_1 + 3X_2$$

S.To

$$|10X_1 + 2X_2| \geq 30$$

$$8X_1 + X_2 \leq 10$$

$$6X_1 + 4X_2 \leq |70|$$

$$X_1, X_2 \geq 0$$

السؤال الخامس : احسب قيم الصف المثالي (Stander row) للنموذج الاتي مستخدما طريقة Big M .

$$\text{Min cost} = 4X_1 + 3X_2$$

S.To

$$5X_1 + 10X_2 \geq 60$$

$$2X_1 + 8X_2 \geq 16$$

$$X_1, X_2 \geq 0$$

تمنياتنا لكم بالنجاح والتوفيق

م.د شروق خلف لطيف

رئيس القسم

م. حسن حيدر عبدالكريم

مدرس المادة

جامعة البصرة
كلية الإدارة والاقتصاد
قسم العلوم المالية والمصرفية

المادة المحفظة الاستثمارية
المرحلة : الثالثة
الوقت : ساعتان
التاريخ: 16/12/2024

اسئلة الامتحان النهائي / الكورس الاول / للدور (الاول) للعام الدراسي 2024/ 2025

ملاحظة: الاجابة عن خمسة اسئلة فقط ولكل سؤال (10 درجة).

س1: وضح بالتفصيل
اهمية المحفظة الاستثمارية .
اهداف المحفظة الاستثمارية.

س2: ماهي اهم انواع المحافظ (وضحها بالتفصيل).

س3: ما المقصود بادارة المحفظة الاستثمارية، وماهي ابرز خطوات ادارة المحفظة الاستثمارية.

س4: احسب معدل العائد المطلوب للبيانات التالية، اذا علمت ان :

1- معامل بيتا Rj1 = 2
2- معامل بيتا Rj2 = 1
3- RF = %5

o. b	Rj1	Rj 2
1	0.1	0.1
2	0.16	0.2
3	0.18	0.14
4	0.09-	0.03-
5	0.07	0.10
6	0.12	0.19
7	0.08	0.1-
8	0.1-	0
9	0.20	0.1-
10	0.1	0.2

س5: محفظة متكونه من سهمين (1،2) والانحراف المعياري لكل منهما (0.08) والوزن النسبي لكل منهما متساوي، ومعامل الارتباط بينها(0.5)، المطلوب حساب مخاطرة هذه المحفظة.

س6: وضح بالتفصيل اهم انواع التنويع .

مع الامنيات للجميع بالنجاح

أ.د. منتظر فاضل سعد
مدرس المادة

م.د. شروق خلف لطيف
رئيس القسم

جامعة البصرة
كلية الإدارة والاقتصاد
قسم العلوم المالية والمصرفية
للدراستين الصباحية والمسائية

أسئلة الامتحان النهائي للفصل الأول للعام الدراسي
2025/2024

المادة: محاسبة التكاليف
المرحلة: الثالثة
التاريخ: ١٨/١٢/ 202
الدور: ١ ٥٦ ل

ملاحظة: الإجابة عن أربعة أسئلة فقط وتوزع الدرجات بالتساوي بين الأسئلة. لكل سؤال (12.5) درجة

السؤال الأول:

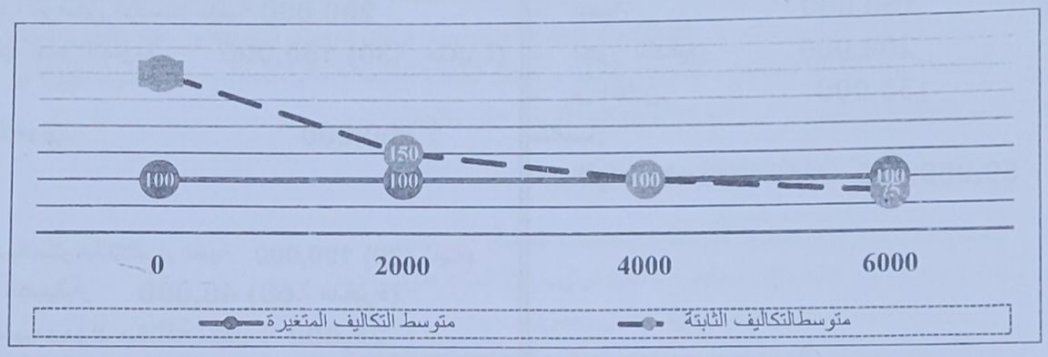

الشكل البياني الاتي يبين متوسطات التكاليف لاحد المصارف التجارية لشهر أيلول ٢٠٢٢

المطلوب: استخراج (١. مجموع التكاليف الكلية ٢. اجمالي التكاليف الثابتة ٣. اجمالي التكاليف المتغيرة) عند مستويات الانتاج الأربعة.

السؤال الثاني: اجب عن ثلاث مما يأتي:

1 .وضح الفروقات بين المصطلحات الاتية (النفقة، المصروف، الكلفة)
2 .ما هو سبب تغير متوسط التكلفة الكلية من فترة الى أخرى؟
3 .عدد أربع من الاختلافات بين المحاسبة المالية ومحاسبة التكاليف
4 .لماذا تسمى محاسبة التكاليف، بالمحاسبة التحليلية؟

السؤال الثالث: إذا علمت ان اجمالي التكاليف لمصرف الريان التجاري في نهاية النصف الأول من سنة ٢٠٢١ بلغت (500,000,000) دينار، وقد توفرت لديك المعلومات الاتية:

أولا: تكاليف الأقسام الإنتاجية: - التكلفة الأولية المباشرة (35%) من اجمالي التكاليف، تكاليف الإنتاج غير المباشرة المتغيرة (25%) من اجمالي التكاليف، تكاليف الانتاج غير المباشرة الثابتة (15%) من اجمالي التكاليف.

ثانيا: تكاليف الأقسام التسويقية: - التكاليف التسويقية المتغيرة (15%) من اجمالي التكاليف، التكاليف التسويقية الثابتة (٥%) من اجمالي التكاليف.

ثالثا: التكاليف الإدارية (25,000,000) دينار.

رابعا: بلغ عدد الخدمات المقدمة خلال الفترة (275,000) خدمة، في حين بلغ متوسط سعر الخدمة الواحدة (2,500) دينار

المطلوب: اعداد كشف تكاليف الإنتاج وكشف الدخل استنادا الى نظرية التكاليف الكلية

السؤال الرابع: البيانات الاتية تخص أحد المصارف التجارية لشهر نيسان ٢٠٢٢.

أولا: تكلفة العمل

- رواتب الإدارة العامة للمصرف 1,200,000
- رواتب شوؤن العاملين 50,000
- رواتب مدراء الأقسام الفنية. 80,000 (50٪ ثابته)
- رواتب موظفي الأقسام الفنية 200,000
- رواتب قسم التسويق 150,000 (30٪ متغيرة)

ثانيا: تكلفة الأموال 1,500,000

ثالثا: المواد

- قرطاسية متنوعة للاقسام الفنية 100,000 (70٪ ثابته)
- مواد الصيانة. 40,000 (60٪ متغيرة)
- قرطاسية ومواد مختلفة للإدارة 25,000

رابعا: المصروفات الأخرى

- م. الكهرباء 180,000 (50٪ متغيرة، توزع بالتساوي)
- اندثار الموجودات 225,000 (يوزع بالتساوي)
- تامين 150,000
- أجور التدقيق 200,000
- م. اعلان. 135,000

خامسا:

- الفوائد والعمولات الدائنة 50,000,000

المطلوب: تبويب عناصر التكاليف تبويبا وظيفيا وحسب علاقتها بوحدة الخدمة المصرفية وحجم النشاط.

السؤال الخامس: البيانات الاتية مستخرجة من سجلات أحد المصارف لشهر شباط ٢٠١٨ (المبالغ بالملايين):

أولا: التكاليف المتغيرة/ وحدة: فوائد وعمولات مدينة (100) دينار، رواتب الأقسام الفنية (60) دينار، تكاليف انتاج غير مباشرة المتغيرة (40) دينار، تكاليف تسويقية (50) دينار، التكاليف الإدارية (10) دينار.

ثانيا: التكاليف الثابتة: الإنتاجية (12000)، التسويقية (4000) دينار، الإدارية (5000) دينار

ثالثا: الطاقة المستغلة: تبلغ الطاقة المخططة (400) خدمة في حين بلغ عدد الخدمات المقدمة خلال الفترة (240) خدمة.

رابعا: الإيرادات: بلغت عمولة الخدمة الواحدة (1200) دينار.

المطلوب: اعداد قائمة كشف التكاليف وقائمة كشف الدخل وفقا لنظرية الطاقة المستغلة.

مع تمنياتنا لكم بالنجاح والتوفيق

مدرس المادة
ا.م. حسام احمد علي

رئيس القسم
م.د. شروق خلف لطيف

جامعة البصرة
كلية الادارة والاقتصاد
قسم العلوم المالية والمصرفية
الدراستين المسائية و الصباحية

المرحلة : الثالثة
المـــادة : أسواق المال
التاريـخ : ٨/ ١٢/ ٢٠٢٤
الوقت : ساعتين

أسئلة الامتحان النهائي الكورس الأول الدور (الاول) للعام 2024-2025

ملاحظة: 1- الاجابة على أربعة أسئلة ، 2-الدرجة توزع بالتساوي ، 3- استخدم رقمين بعد الفارزة

س1) احسب القيمة الحقيقية للسهم في حالة النمو الصفري و حالة النمو الثابت في المقسوم بمعدل 4% و حالة النمو المتعدد عندما يكون معدل نمو 16% لأربع سنوات قادمة و بمعدل نمو 8% في المستقبل . علما بان صافي الدخل 4 مليون دينار و عدد الأسهم المتداولة خمسمائة الف سهم و الشركة وزعت مقسوم أرباح بنسبة 25% معدل العائد المطلوب للشركة 10% و معدل الفائدة للقيمة الحالية لمعدل عائد مطلوب 6% هو 0.515 و0.960 و 0.850 و 0.125 للسنوات الأربعة على التوالي .

س2) ضع العلامة المناسبة امام العبارات الاتية:-

1- مؤشر ناسداك يستخدم في قطاع الخدمات العامة.
2- السند قصير الاجل اقل مخاطرة و اقل ترتيب من السند طويل الاجل.
3- الكفاءة الكاملة تعني عدم وجود فاصل زمني.
4- فرضية السوق القوية تعني استخدام المعلومات العامة و الخاصة.
5- القيمة الحالية تعني ان قيمة العملة اليوم اقل من قيمته بعد سنة.
6- يستطيع صاحب السهم العادي المطالبة بحصته من الأرباح متى ما شاء.
7- اصدار المزيد من الأسهم العادية تعني زيادة إمكانية الشركة مستقبلا على اصدار المزيد من السندات.
8- تكلفة التمويل بالاسهم الممتازة تفوق تكلفة الاقتراض بالسندات.
9- العنصر الأساسي في سوق رأس المال هو الربحية.
10-اليورو دولار ذات سيولة اكبر و اقل مخاطرة من شهادات الإيداع المحلية.

س3) تم اصدار 12000 سهم و بقيمة اسمية 75 دينار لكل سهم و كلفة الإصدار 4% من قيمة السهم و الأرباح الموزعة في نهاية العام 8000 دينار.

المطلوب :-احسب كلفة اصدار السهم و من ثم حدد عدد الأسهم التي يمكن إصدارها بافتراض نمو التوزيعات 1%.

س4) ما هي متطلبات استمرار أسواق المال ؟ و من ثم عدد الوظائف الاقتصادية لأسواق المال.

س5) هناك قرض سندات لخمسة عشر سنة بقيمة اسمية 175 دينار للسند الواحد و بمعدل فائدة سنوي 6% .1- احسب كلفة اصدار السند بعلاوة 18%.

2- احسب كلفة الإصدار عند الإصدار بخصم 25 دينار و عمولة اصدار 5 دينار.

مع امنياتنا لكم بالنجاح

مدرس المادة
ا.د احمد جاسم محمد

رئيس القسم
م.د. شروق خلف

جامعة البصرة
كلية الإدارة والاقتصاد
قسم العلوم المالية والمصرفية

أسئلة امتحان النهائي الكورس الأول
لعام الدراسي 2025/2024

المادة: إدارة المصارف
المرحلة: الثالثة
التاريخ: 21/ 12/ 2024
الزمن: ساعتان

الدور الاول

ملاحظة : اجب عن أربعة أسئلة ولكل سؤال 12,5 درجة

س1: ظهرت البيانات المالية التالية في سجلات مصرف الرافدين الخاص لحساب الزبون (زياد محمد عبدالحسين) والبالغ رصيده في بداية العام 2024 هو 400 مليون دينار فاصبح في نهاية العام 200 مليون دينار وعند تدقيق تلك البيانات المالية الخاصة بالزبون خلال العام 2024 تبين مايلي :

1- بلغت كلفت المصرف من الخدمات المجانية المقدمة الى الزبون 100000 دينار.

2- عدد الشيكات المحسوبة لحسابه على الاخرين 1500 شيك تكلف إجراءات لتحصيل الواحد منها 350 دينار.

3- نسبة الاحتياطي القانوني المفروض على الودائع لعام 2024 هي 40%.

4- حصل الزبون على جائزة بمبلغ 70000 دينار لأصحاب الحسابات الجارية منحت عن طريق القرعة .

5- عدد الشيكات المسحوبة عليه 3000 شيك تكلف إجراءات تسديد الواحد منها 300 دينار.

6- نسبة معدل العائد على الاستثمار في المصرف بلغت 10% .

المطلوب : استخراج معدل التكاليف الضمنية التي يحصل عليها الزبون ؟ وماهو صافي العائد المتحقق من حساب الزبون للمصرف؟

س2 : باعتبارك محلل مالي وتوفرت لديك البيانات المالية التالية الخاصة بمصرف التنمية الاستثماري للاعوام 2020 و2021 وطلب منك اجراء تقييم وقياس سيولة المصرف , وضح الإجراءات المالية الخاصة بتحليل السيولة ؟

البيان	البيانات المالية لعام 2020	البيانات المالية لعام 2021
الاستثمارات	30000	40000
حق الملكية	100000	120000
نقد في الصندوق	10000	20000
الودائع التوفير	8000	10000
قروض من البنك المركزي	90000	100000
نقد لدى البنك المركزي	12000	15000
الموجودات المتداولة	20000	22000
الودائع الجارية	12000	14000
المطلوبات المتداولة	20000	22000
نقد لدى المصارف الأخرى	8000	10000
قروض من مصارف الأخرى	15000	15000
الودائع الثابتة	5000	6000
الموجودات الثابتة	30000	35000

س3: وضح مايلي :

1- وضح مفهوم المخاطر المصرفية ؟ وماهي المخاطر المصرفية التي تتعرض لها المصارف ؟ عددها مع الشرح ؟

2- ماهي الستراتيجيات التي يمكن ان تعتمدها المصارف لزيادة جذب الودائع ؟ وضح بالتفصيل ؟

س4 : اجب عن احد الفرعين :

أ- يقف البنك المركزي على قمة الجهاز المصرفي والذي يدير ذلك الجهاز محققا إدارة للسياستين النقدية والائتمانية لي أي بلد ومساهما في تنفيذ السياسة الاقتصادية له ؟ وضح ما يلي :

1- ماهي تلك الخصائص والوظائف الخاصة بالبنك المركزي موضحا ذلك بالتفصيل ؟

2- ماهي عملية سياسة السوق المفتوح التي يعتمدها البنك المركزي ؟ وضح بالتفصيل كيف تؤثر هذه السياسة على قدرة المصارف وحجم السيولة النقدية في السوق ؟

ب- ظهرت البيانات المالية في سجلات مصرف أربيل التجاري لعام 2023 واثناء التدقيق تلك البيانات ظهرت في ميزانية المصرف اجمالي الودائع والبالغة 1500 مليون -ينار وعند تدقيق تلك الودائع تبين ان المصرف قام بعملية تقييم بين سجلاته وسجلات الجهاز المصرفي العراقي باستخدام نسبة 40% من اجمالي الودائع لمعرفة مدى تاثير نسب التسرب على الوديعة المشتقة والقوة الاستثمارية . وظهرت بعض المعلومات المالية تخص الودائع وكما يلي :

1- 5% من تلك الودائع خرجت من المصرف وانتقالت الى فروعه .

2- 10% من الودائع انتقلت الى مصرف عمان في الاردن .

3- 5% من الودائع انتقلت الى مصرف دبي في الامارات .

4- 5% من الودائع انتقات الى مصرف الدوحة في قطر .

5- 5% من تلك الودائع انتقلت الى فروع مصارف الأخرى.

6- 15 % من تلك الودائع انتقلت الى فروع مصارف الأخرى.

7- 25% نسبة الاحتياطي القانوني على الودائع .

المطلوب : اجراء العمليات المالية اللازمة .

س5: عند تدقيق البيانات المالية الخاصة بمصرف سومر التجاري لعام 2020 تبين ان اجمالي اموال المصرف هو 2500 مليون دينار وزعت حسب النسب التالية . الودائع التوفير 30% , الودائع الثابتة 20% , الودائع الجارية ؟ , القروض وحق الملكية 10% , وكذلك اشارت نتائج التدقيق تبين ان أموال المصرف كانت في سنة 2021 بمقدار 1800 مليون دينار و2022 بمقدار 2000 مليون دينار و 2023 بمقدار 2500 مليون دينار و2024 بمقدار 3200مليون دينار , يعتمد المصرف أمواله وفق أسلوب مخصص الأموال وكانت رؤية المصرف في عام 2019 في تخصيص أموال هو نحو المخاطرة وهي نفس الروية في عام 2020 .

المطلوب : اجراء العمليات المالية في تخصيص أموال مصرف بغداد التجاري ؟

تمنياتي لكم بالنجاح

أ.م.د احمد رسن البهادلي

مدرس المادة

م.د شروق خلف لطيف

رئيس القسم

المرحلة الرابعة

ك1

جامعة البصرة
كلية الإدارة والاقتصاد
قسم العلوم المالية والمصرفية
الدراسة الصباحية والمسائية

أسئلة امتحان الكورس الاول الدور (الاول)
العام الدراسي 2025/2024

المادة: المحاسبة الإدارية
المرحلة: الرابعة
التاريخ: 17/ 12 / 2024
الزمن: ساعتان

ملاحظة: الاجابة على اربعة اسئلة فقط ، تقسم الدرجة بتساوي ، احسن الخط والاجابة والترتيب .....

س1/ اجب بصح او خطأ مع تصحيح الخطأ ان وجد: (الاجابة عن 6 نقاط فقط)

1. تخدم المحاسبة الادارية جميع المستويات الادارية في الشركة.
2. تلتزم المحاسبة الادارية بالمبادئ والفروض المحاسبية في عملية معالجة المعلومات وتقديمها للاطراف المستفيدة.
3. تتغير التكاليف المتغيرة للوحدة مع التغير في حجم النشاط.
4. الخسارة هي الجزء المستنفذ من التكلفة والتي لا تقابلها منافع حالية او مستقبلية.
5. تعتمد المحاسبة الادارية في مرحلة المعالجة (العمليات) على التحليل والتفسير بدلاً من التسجيل في سجل اليومية.
6. ان الايرادات والتكاليف المتغيرة يتناسبان طردياً مح حجم المبيعات.
7. اذا انخفضت نقطة التعادل فأن هامش الامان ينخفض ايضاً.

س2/ اختر الاجابة الصحيحة من بين عدة اخيارات (مع ذكر خطوات الحل) :

1. اذا كانت نقطة التعادل بالوحدات (1000) وحدة وحجم المبيعات بالوحدات (1400) وحدة وعائد المساهمة للوحدة 3000 دينار، فأن صافي الدخل يساوي:

أ. 300,000 دينار. ب. 4,200,000 دينار ج. 7,200,000 دينار. د. 1,200,000 دينار

2. سعر بيع الوحدة 1000 دينار والتكلفة المتغيرة للوحدة 60% والتكاليف الثابتة 10,000,000 دينار ، فأن نقطة التعادل بالمبالغ تساوي:

أ. 75,000,000 دينار . ب. 100,000,000 دينار. ج. 25,000,000 دينار. د. 50,000,000 دينار.

3. اذا كانت نسبة هامش الامان 30% وحجم المبيعات الفعلي 16000 وحدة ، فأن نقطة التعادل بالوحدات تساوي:

أ. 11,200 وحدة. ب. 6000 وحدة. ج. 4,800 وحدة. د. 4000 وحدة.

4. سعر بيع الوحدة 2000 دينار، والتكلفة المتغيرة للوحدة 80% ، فأن عائد المساهمة للوحدة يساوي:

أ. 1000 دينار. ب. 400 دينار. ج. 800 دينار. د. 500 دينار.

5. اذا كانت نسبة عائد المساهمة 30% ، ونسبة هامش الآمان 40% ، فأن نسبة صافي الربح هي:

أ. 35% ب. 70%. ج. 12%. د. 47%.

س3/ اذا كان سعر البيع للوحدة 14 دينار والكلفة المتغيرة للوحدة 10 دينار والتكاليف الثابتة 10000 دينار وعدد الوحدات المنتظر بيعها عند سعر البيع الحالي 3000 وحدة، هل يمكن للادارة تخفيض سعر البيع للوحدة خصوصاً وان لديها طاقة فائضة غير فعالة تسمح بأنتاج 10000 وحدة دون تغيير في التكاليف ، كما ان دراسة السوق تظهر ان تخفيض سعر البيع الى 12 دينار للوحدة سينجم عنه ارتفاع في عدد الوحدات الى 9000 وحدة .

س4/ قدم اليك كشف الدخل لشركة البصرة التجارية يضم بيانات وتكاليف احد المنتجات وكما يلي:

البيان	مستوى النشاط (9000) وحدة
المبيعات	1,350,000
تطرح التكاليف المتغيرة	(810,000)
عائد المساهمة	540,000
تطرح التكاليف الثابتة	(600,000)
صافي الدخل	(60,000)

المطلوب/ 1. كم عدد الوحدات الاضافية التي على الشركة بيعها لتخلص من الخسارة الحالية.

2. ما مقدار الانخفاض بالخسارة الحالية اذا حققت الشركة مبيعات اضافية قدرها 750 وحدة (عزز اجابتك بكشف الدخل).

3. كم ستكون الخسارة الحالية للشركة اذا حققت مبيعات اضافية قدرها (135,000) دينار.

4. ما هو مستوى النشاط بالوحدات والمبالغ الذي تبدأ بعده الشركة بتحقيق الارباح.

س5/ تبيع شركة زهرة الخليج منتجها بسعر بيع للوحدة (1000) دينار، وتتحمل تكلفة متغيرة للوحدة (700) دينار، وقد بلغت التكاليف الثابتة للمدة (110000 دينار) عند مستوى نشاط حالي (500) وحدة. والمطلوب منك تقييم اثر كل من المتغييرات ادناه على صافي الربح واتخاذ القرار المناسب وبشكل مستقل لكل حالة من الحالات:

1. اقترح مدير الانتاج تخفيض الكلفة المتغيرة للمنتج الى (650) دينار الا ان ذلك سيصاحب انخفاض في مستوى النشاط الى (450)، هل تتفق مع مقترح مدير الانتاج؟؟؟

2. اقترح مدير التسويق تخفيض سعر البيع الى (900) دينار مبيناً ان ذلك سيؤدي الى زيادة حجم النشاط الى (800) وحدة وان هذا يتطلب اجراء حملة اعلانية ذو مبلغ ثابت قدره (15000) دينار، هل تتفق مع مقترح مدير التسويق معززاً اجابتك بأعداد كشف الدخل للوضعين الحالي والمقترح؟؟؟

3. على فرض ان الشركة قامت بتخفيض التكلفة المتغيرة الى (650) دينار للوحدة، ووهذا بدوره سيؤدي الى زيادة حجم النشاط الى (600)وحدة ، الا ان التكاليف الثابتة ستزداد بمبلغ (25000) دينار، كونك محاسبا اداريا هل تتفق مع الشركة معززاً اجابتك بكشف الدخل مع تفسير النتيجة؟؟

4. اقترح مدير المبيعات توفير التكاليف الثابتة الى (90000) دينار والذي بدوره سيخفض حجم النشاط الى (300 وحدة)، ها تتفق مع مقترح مدير المبيعات معززاً اجابتك بكشف الدخل المقارن؟؟؟

مع التمنيات لكم بالموفقية والنجاح

د. شروق خلف لطيف

مدرسة المادة ورئيس القسم

جامعة البصرة
كلية الإدارة والاقتصاد
قسم ادارة العلوم المالية والمصرفية

المادة: المعايير المصرفية
المرحلة: الرابعة
التاريخ: ٢٠٢٤/١٢/١٩
الزمن: ساعتان

اسئلة امتحان الكورس الاول
للعام الدراسي 2024-2025
الدور الاول

ملاحظة: الاجابة على اربعة اسئلة فقط. وتوزع الدرجة بالتساوي.

س1: ما هي الاسباب التي تقف وراء الاهتمام بالمحاسبة الدولية؟

س2: ما هي خصائص معايير المحاسبة الدولية عددها، واشرح اثنين فقط؟

س3: ما هي اهداف قائمة الدخل؟

س4: تمارس لجنة معايير المحاسبة الدولية نشاطها من خلال خمسة هيئات عددها مع الشرح؟

س5: اختر الاجابة الصحيحة

1. عرفت المحاسبة الدولية بانها احد فروع المحاسبة التي تهتم بدراسة الفرضيات والمفاهيم والاسس والقواعد المحاسبية المصنفة في الدول المختلفة والتحري عن اسباب اختلافها.

أ. مدخل النظري ب. المدخل الوصفي المقارن ج. مدخل النقاط الخاصة

2. نشأة لجنة معايير المحاسبة الدولية في المؤتمر الدولي للمحاسبة المنعقد في سانس لويس عام؟

أ. 1972 ب. 1973 ج. 1904

3. كم عدد اعضاء لجنة معايير المحاسبة الدولية عام 2001؟

أ. 152 ب. 153 ج.154

4. ان الاهمية النسبية والتجميع يتوجب عرض البنود المتشابهة والتي تمثل بنود لها اهمية مادية في بنود؟

أ. منفصلة ب. غير منفصلة ج. كلاهما معاً

5. ان المعايير يتم بناءها بالاعتماد على مصادر معينة ومنها؟

أ. التحليل ب. النظرية ج. الاساس

اثق بقدراتكم وستحققون طموحكم يوماً ما ، مع دعواتي لكم بالتوفيق

م.م. زينب عبدالعزيز عبدالله
مدرس المادة

م.د. شروق خلف لطيف
رئيس القسم

جامعة البصرة
كلية الإدارة والاقتصاد
قسم العلوم المالية والمصرفية
الدراسة الصباحية والمسائية

اسئلة امتحان الكورس الاول الدور الأول
للعام الدراسي 2024-2025

المادة: تدقيق مالي
المرحلة: الرابعة
التاريخ: ٢٢/ ١٢/ ٢٠٢٤
الزمن: ساعتين

ملاحظة:- الإجابة عن أربعة أسئلة فقط، احسن الخط والاجابة والترتيب .....

س1/ باعتبارك مدقق حسابات : بين صحة او خطأ القيود المحاسبية المثبتة مع تصحيح الخطا أينما وجد (بالطريقة المطولة) مبيناً نوعه وبالاعتماد على صحة شرح القيد: (12.5 درجة)

1-300000من ح/ المشتريات 300000الى ح/المدينون (شركة الياسمين) شراء بضاعة بالاجل بمبلغ 300000 من شركة النور	2-750000 من ح/ المدينون (شركة الأوحد) 750000 الى ح/ المبيعات بيع بضاعة الى شركة الأوحد بالاجل بمبلغ 500000
3- 650000من ح/ المعدات 650000 الى ح/ الدائنون شراء معدات على الحساب بمبلغ 700000	4-600000 من ح/الرواتب 600000 الى ح/ الصندوق 600000 عن قيمة مسحوبات شخصية نقداً

س 2 / اجب عن فرعين فقط : (12,5 درجة)

أ-وضح بالتفصيل إجراءات تدقيق أوراق القبض .

ب-عرف سجل الملاحظات وماهي محتوياته .

ج- وضح اجراءات تدقيق الاصول .

س3 / عرف خمسا مما يأتي : (12,5 درجة)

البرامج الجاهزة ، التدقيق الداخلي، الاخطاء المتكافئة ، التحليل التمهيدي ، المصادقات ، ادلة الاثبات

س4/ الاجابة بصح او خطأ مع تصحيح الخطأ ان وجد: (12.5 درجة)

1- ليس من حق المدقق طلب الايضاحات في حالة كون السجلات غير كافية لإقناعه .

2- تقديم اقتراحات لتحسين سير العمل في الشركة في حالة اكتشاف الثغرات من حقوق المدقق .

3- الرقابة الادارية هي الخطة التنظيمية وكل الطرق والإجراءات التي تتعلق بحماية الموجودات ودقة وسلامة السجلات .

4- يختلف المحاسب عن المدقق من حيث الاستقلالية فالأول يتمتع بالاستقلالية الكاملة .

5- اعتماد المدقق على مساعدين مؤهلين لهم خبرة في الصناعة التي ينتمي لها عميل التدقيق يدعم قراره .

6- ملخص النظام المحاسبي وقائمة بالدفاتر والسجلات المعتمدة هي من محتويات الملف الجاري .

س5/ اجب عن الفرعيين التاليين : (12.5 درجة)

أ- ما هي اجراءات التدقيق لتحقيق فاعلية الشمول المالي ؟

ب - رتب ادلة الاثبات المستندية تنازليا حسب جودتها وصلاحيتها مع الامثلة ؟

لكم منا كل الموفقية والنجاح

أ . م. بان توفيق نجم و م. م . عذراء جاسب
مدرستا المادة

م . د .شروق خلف لطيف
رئيس القسم

وزارة التعليم العالي والبحث العلمي
جامعة البصرة
كلية الادارة والاقتصاد
قسم العلوم المالية والمصرفية
الدراسات الصباحية والمسائية

المـــدة: المصارف الاسلامية
المرحلة: الرابعـــــة
التاريخ: ٢٤ / ١٢ / ٢٠٢٤
الوقـت : ساعتـــــان

اسئلة الامتحان النهائي الكورس الاول للعام ٢٠٢٤/٢٠٢٥ الدور (الأول)

ملاحظة : الاجابة عن أربع اسئلة فقط موزع الدرجات بالتساوي

س١/ قارن بين المفاهيم التالية بشكل مفصل على شكل نقاط ؟

١. المضاربة المشتركة والمضاربة الفردية ؟
٢. المصارف الاسلامية والمصارف التقليدية ؟

س٢/ تكلم عن القرض الحسن بشكل مختصر واجب عن النقاط التالية ؟

١. ماهي مصادر تمويل صندوق القرض الحسن؟
٢. في بعض الحالات يكون المصرف مضطراً لتلبية حاجة الزبون للقرض الحسن لسببين اذكرهما؟

س٣/ تنقسم مصادر الاموال في المصارف الاسلامية الى مصادر داخلية ومصادر خارجية ؟ ماهي المصادر الخارجية للأموال عددها مع توضيح كلٍ منها بالتفصيل ؟

س٤/ في ضوء دراستك لشروط عقد الاجارة اجب عن النقاط التالية بايجاز ؟

١. في حال رغبة المؤجر في تغطية السلعة المؤجرة تامينياً فمن الذي يتحمل تكلفة التامين ؟
٢. اذا نص عقد الاجارة على تملك المستاجر للعين المؤجرة ورغب المستاجر في تملكها في فترة اقل مما مذكور في العقد فما ذا يترتب على ذلك ؟
٣. متى يحق للمؤجر مطالبة المستأجر بالتعويض عن الاضرار التي قد تلحق بالسلعة المؤجرة ؟
٤. متى ينتهي عقد الاجارة بين الطرفين ؟
٥. هل يحق لمالك السلعة ان يبيعها لطرف ثالث قبل انتهاء عقد الاجارة ؟

س٥/ ماهي مصادر الايرادات في المصارف الاسلامية وضحها بمخطط ثم اجب بالتفصيل عن التالي :

١. النقدية في الصندوق والنقدية لدى البنك المركزي؟
٢. شراء وبيع العملات الاجنبية ؟
٣. الاستشارات الاستثمارية ؟

مع تمنياتنا لجميع الطلبة بالتوفيق الدائم

م.د. شروق خلف لطيف
رئيس القسم

م.م مرتضى عبدالحسين عبدالكريم
مدرس المادة

جامعة البصرة
كلية الإدارة والاقتصاد
قسم العلوم المالية والمصرفية
الدراسة الصباحية والمسائية

أسئلة الامتحان النهائي
الفصل الاول ٢٠٢٤-٢٠٢٥
الدور (الأول)

المادة : عمليات مصرفية
المرحلة : الرابعة
التاريخ: ٩/١٢/ 2024
الزمن: ساعتان

ملاحظة: الإجابة عن خمسة أسئلة فقط ولكل سؤال ١٠ درجات

السؤال الأول: اختيار الإجابة الصحيحة .

١- الحساب الذي لا يمكن للزبون السحب أو الإيداع فيه قبل تاريخ استحقاقه ، هو:
أ- حساب التوفير ب- الحساب الجاري المدين ج- حساب الإيداع الثابت د- لاشي مما ذكر

٢ – قانون التجارة العراقي النافذ رقم :
أ- ٣٦لسنة ٢٠٠٤ ب- ٥٦لسنة ٢٠٠٤ ج- ٣٠ لسنة ١٩٨٤ د- لاشي مماذكر

٣- خطاب الضمان على المكشوف:
أ- مغطى بغطاء عيني ب- غير مغطى ج- مغطى بغطاء نقدي د- لاشي مماذكر

٤- عندما يكون الامر والمصرف الضامن والمستفيد من نفس البلد فاطراف خطاب الضمان :
أ- اثنان ب- ثلاثة ج- اربعة د- لاشي مماذكر

٥- يطلق على القائمة التي تقيّد بها المعاملات المتبادلة بين العميل والمصرف:
أ- حساب ب- وديعة ج- كلاهما صحيح د- لاشي مماذكر

٦- عندما لا يكون المصدر والمصرف المراسل واثقا من المصرف فاتح الاعتماد يتم اختيار اعتماد :
أ- معزز ب- غير معزز ج- دوار د- لاشي مماذكر

٧- خطاب الضمان الاجنبي يكون المصرف الضامن:
أ- اجنبي والمستفيد محلي ب- محلي والمستفيد اجنبي ج- كلاهما صحيح د- لاشي مماذكر

٨- بمجرد ايداع العميل لأمواله فيه لا يمكنه السحب والايداع قبل حلول اجل:
أ- ودائع لأجل ب- اعتماد لأجل ج- الصك د- لاشي مماذكر

٩- لا يوجد تعريف جامع مانع للعمليات المصرفية لأنها :
أ- متجددة ومتنوعة ب- الابتكارات مستمرة ج- كلاهما صحيح د- لاشي مماذكر

١٠- الشخص الذي يكون في كفالة المصرف الضامن هو:
أ- الآمر ب- المستفيد ج- المصرف المراسل د- لاشي مماذكر

السؤال الثاني: صحح ما تحته خط (إذا لم يكن صحيحاً) .

1- يتم استثمار مبلغ معين بالودائع الثابتة لمرة واحدة ولمدة معينة.

2- إن الهدف من الحساب الجاري هو الاستثمار الآمن .

3- يوجد عدد من السياسات تلزم بها البنوك لاكتساب ثقة المتعاملين وتنمية معاملاتها .

4- عرف قانون التجارة العراقي خطاب الضمان بأنه التزام خطي من قبل البنك بدفع مبلغ نقدي بناء على طلب الآمر لفائدة طرف آخر يسمى المستفيد .

5- من اهداف صاحب حساب التوفير الحصول على التسهيلات والخدمات المصرفية .

6- الودائع الثابتة هي مبالغ مودعة لدى المصارف من قبل أشخاص خلال مدة محددة وبسعر فائدة ثابتة .

7- يجوز قبول الإيداعات في حساب التوفير بدون تقديم دفتر التوفير.

8- مبدأ **حسن المعاملة** يعني عدم إذاعة أسرار الزبائن.

9- خطاب الضمان الصادر من مصرف عراقي بناء على طلب عراقي لصالح مستفيد في الصين يسمى **خطاب ضمان محلي** .

10- من **العمليات المصرفية التقليدية** تحويل المبالغ عبر نظام SWIF .

السؤال الثالث: الإجابة عمّا يأتي:

أ- وضح المقصود بكسر الوديعة ، وفي اي نوع من العمليات المصرفية هو .

ب- لماذا سمي الاعتماد المستندي مستندياً ؟

السؤال الرابع: الإجابة عن فرعين فقط :

أ- عدد واشرح حالات غلق حساب التوفير .

ب- وضح طرق السحب من حساب التوفير بالتفصيل .

ج- عدد واشرح المبادئ التي تحكم العمل المصرفي .

السؤال الخامس: إذا كان لدى السيد أحمد حساب توفير في مصرف الرافدين ، وكانت حركة حسابه خلال سنة 2023 كما في الجدول ، علماً أن سعر الفائدة الممنوح من قبل المصرف هو 6% ، احسب مبلغ الفائدة المستحق للسيد أحمد والرصيد عند نهاية السنة التقويمية .

التاريخ	الحركة	منه	له
5/20	إيداع		100000
7/10	إيداع		50000
9/13	سحب	50000	
11/14	إيداع		100000
12/15	سحب	25000	

السؤال السادس: الإجابة عن فرعين فقط :

أ- الحساب الجاري نوعان، ما الفرق بينهما؟ وما الفرق بين السحب على المكشوف وخطاب ضمان على المكشوف؟

ب- ناقش العبارة" لقد استخدم البعض عبارة الحساب الجاري، وبعضهم الآخر استخدم عبارة الوديعة "

ج- ما الفرق بين أنواع الودائع الثابتة ؟ ولماذا سميت الودائع الثابتة بهذا الاسم؟

تمنياتي لكم بالنجاح والتفوق

م. م. سارة عباس علي

مدرسة المادة

م. د: شروق خلف لطيف

رئيس القسم

جامعة البصرة
كلية الإدارة والاقتصاد
قسم العلوم المالية والمصرفية
الدراسة الصباحية والمسائية

المرحلة : الرابعة
المادة: اخلاقيات البحث العلمي
التاريخ : ٢٩/١٢/٢٠٢٤
الوقت : ساعتان

أسئلة الامتحان النهائي الكورس الأول الدور الأول للعام الدراسي ٢٠٢٤-٢٠٢٥ (الدور الأول)

ملاحظة الإجابة عن أربعة أسئلة فقط وتوزع الدرجة بالتساوي .

س١/ وضح ماذا يقصد بالاستبيان أولا ؟ ذاكراً بعد ذلك اهم انواعه ثانيا؟

س٢/ وضح اهم الفروق بين الدراسة الاستطلاعية والوصفية والتشخيصية ؟ من حيث مشكلة البحث وتصميم البحث والفروض ؟

س٣/ املئ الفراغات بما يناسبها من عبارات

١- من شروط اختيار وتحديد المشكلة _____ و _____ و _____ و _____
٢- تقسم البحوث حسب الأساليب المستخدمة فيها الى _____ و _____ و _____
٣- ترتكز المنهجية او الطريقة على _____ و _____ و _____
٤- تتضمن أسئلة المقابلة عدة أنواع منها _____ و _____ و _____
٥- من أدوات ووسائل جمع البيانات _____ و _____ و _____

س٤/ ضع علامة صح او خطأ امام العبارات التالية مع تصحيح الخطأ

١- تعتبر الوقائع والمؤتمرات من ضمن قائمة المصادر المستخدمة في البحث
٢- من سمات البحوث الوصفية انها تتضمن فروض سببية
٣- إذا كان المصدر في متن البحث يحتوي على اكثر من مؤلف يشار اليه اعتمادا على الطريقة الحديثة بالشكل الآتي (البدران وآخرون, ٢٠٠٥, ٨٠)
٤- تحتوي المقدمة على توضيح لموضوع البحث واهميته والأسباب التي دفعت بالباحث لاختياره
٥- تقسم البحوث اعتماداً على الغرض منها الى بحوث تجريبية وبحوث تفسيرية

س٥/ عرف ما يأتي:
١-أداة البحث ٢- المقابلة ٣- دراسة الحالة ٤- بحوث تاريخية ٥-مشكلة البحث

مع تمنياتي لكم بالنجاح

مدرسة المادة
م.د. سهام غالي حمود

رئيس القسم
م.د. شروق خلف لطيف